به نام خدای مهربان

مجموعه‌ی جدید

کتاب کار کودک

تقویت حافظه‌ی بینایی • فعالیت‌های حافظه‌ی دیداری

۲۲

حواستو جمع کن

به کوشش: فهیمه سیدناصری

تصویرگر: فریدون حقیقی

کتاب‌های قاصدک

واحد کودک و نوجوان موسسه‌ی نشر و تحقیقات ذکر

ناشر پیشرو در انتشار کتاب‌های کمک‌آموزشی برای مهدکودک‌ها و پیش‌دبستانی‌ها

دفتر و نمایشگاه مرکزی:
تهران، خ انقلاب، خ فلسطین جنوبی، خ محتشم، شماره‌ی ۲۰، طبقه‌ی اول غربی • تلفن: ۶۶۴۱۰۰۴۱ (۵ خط) • تلفکس: ۶۶۴۶۸۲۶۳
کد پستی: ۱۳۱۵۸۵۱۳۴۹ • سامانه پیامکی: ۳۰۰۰۶۶۶۶۶۳
www.zekr.co • Email: zekr_publishery@yahoo.com

حواستو جمع کن ـ جلد ۲۲

به کوشش فهیمه سیدناصری
مدیر هنری و اجرای جلد: حسین نیلچیان
تصویرگری و طراحی صفحات: فریدون حقیقی
زیر نظر گروه برنامه‌ریزی آموزش‌های پیش‌دبستانی
موسسه نشر و تحقیقات ذکر
لیتوگرافی: گلپا • کد: ۹۸/۸۵۸
چاپ اول: ۱۳۹۸ • تیراژ: ۳۰۰۰ جلد
شابک: ۴ ـ ۹۹۹ ـ ۳۰۷ ـ ۹۶۴ ـ ۹۷۸
شابک دوره: ۹ ـ ۰۰۳ ـ ۲۳۷ ـ ۶۲۲ ـ ۹۷۸

کلیه‌ی حقوق چاپ و نشر انحصاراً برای ی نشر و تحقیقات ذکر محفوظ است.

سرشناسه: سیدناصری، فهیمه، ۱۳۳۰ -، گردآورنده
عنوان و نام پدیدآور: حواستو جمع کن/ به کوشش فهیمه سیدناصری؛ تصویرگر پیروز حکیم‌زاده.
مشخصات نشر: تهران: ذکر، کتابهای قاصدک / مشخصات ظاهری: ج.: مصور(بخشی رنگی)؛۲۲×۲۳س‌م.
جلد ۱۳: ۱-۹۹۰-۳۰۷-۹۶۴-۹۷۸، جلد ۱۴: ۵-۹۹۲-۳۰۷-۹۶۴-۹۷۸، جلد ۱۵: ۸-۹۹۱-۳۰۷-۹۶۴-۹۷۸،
جلد ۱۶: ۲-۹۹۳-۳۰۷-۹۶۴-۹۷۸، جلد ۱۷: ۹-۹۹۴-۳۰۷-۹۶۴-۹۷۸، جلد ۱۸: ۶-۹۹۵-۳۰۷-۹۶۴-۹۷۸،
جلد ۱۹: ۳-۹۹۶-۳۰۷-۹۶۴-۹۷۸، جلد ۲۰: ۰-۹۹۷-۳۰۷-۹۶۴-۹۷۸، جلد ۲۱: ۷-۹۹۸-۳۰۷-۹۶۴-۹۷۸،
جلد ۲۲: ۴-۹۹۹-۳۰۷-۹۶۴-۹۷۸، جلد ۲۳: ۸-۰۰۰-۲۳۷-۶۲۲-۹۷۸، جلد ۲۴: ۵-۰۰۱-۲۳۷-۶۲۲-۹۷۸،
شابک دوره: ۹-۰۰۳-۲۳۷-۶۲۲-۹۷۸ / وضعیت فهرست‌نویسی: فیپا
خلاصه: شامل تمرینهایی جهت ایجاد هماهنگی حرکات چشم و دست، آموزش روابط بین اشیاء، مفاهیم ابتدایی علوم، ریاضیات، طبقه‌بندی و... همراه با تکمیل و رنگ‌آمیزی تصاویر.
مندرجات: ج.۱۳. الگوهای نوشتاری نقطه‌چین‌های هندسی.- ج.۱۴. الگوهای نوشتاری: نقطه‌چین‌های تصویری- ج.۱۵. آماده‌سازی برای نوشتن: دفتر تمرین لوحه‌نویسی- ج.۱۶. آماده‌سازی برای نوشتن: دفتر تمرین لوحه‌نویسی- ج.۱۷. مهارت‌های خواندن و نوشتن: حروف‌نویسی - شناخت مصوت‌ها و صامت‌ها و ترکیب آن‌ها- ج.۱۸. تطابق و الگوبرداری: تقویت درک فضایی- ج.۱۹. نوشتن اعداد ۱ تا ۱۰: آموزش ترتیب اعداد - اعداد قبل و بعد- ج.۲۰. مشاغل و فعالیت‌ها: آشنایی با فعالیت‌ها، محل کار و وسایل کار- ج.۲۱. آشنایی با چهارفصل: آب و هوا، میوه‌ها، لباس‌ها و مراسم- ج.۲۲. تقویت حافظه‌ی بینایی: فعالیت‌های حافظه‌ی دیداری- ج. ۲۳. داستان‌خوانی: توالی و زنجیره‌ی تفکر- ج.۲۴. مهارت‌های استدلال: تقویت تمرکز و دقت
یادداشت: گروه سنی:الف. / موضوع: آموزش قبل از مدرسه - نقاشی - رنگ آمیزی برای کودکان
رده بندی دیویی: ۱۳۸۹ ح۹۱۹س۳۷۲/۲۱ / شماره کتابشناسی ملی: ۱۱۴۸۶-۷۸م

● به علامت‌های این جدول به دقت نگاه کن و به خاطر بسپار!

×	−	+
○	=	÷

● حالا دست خود را روی جدول بالا گذاشته،
از حافظه‌ی خود کمک گرفته و جدول پایین را کامل کن!

۲

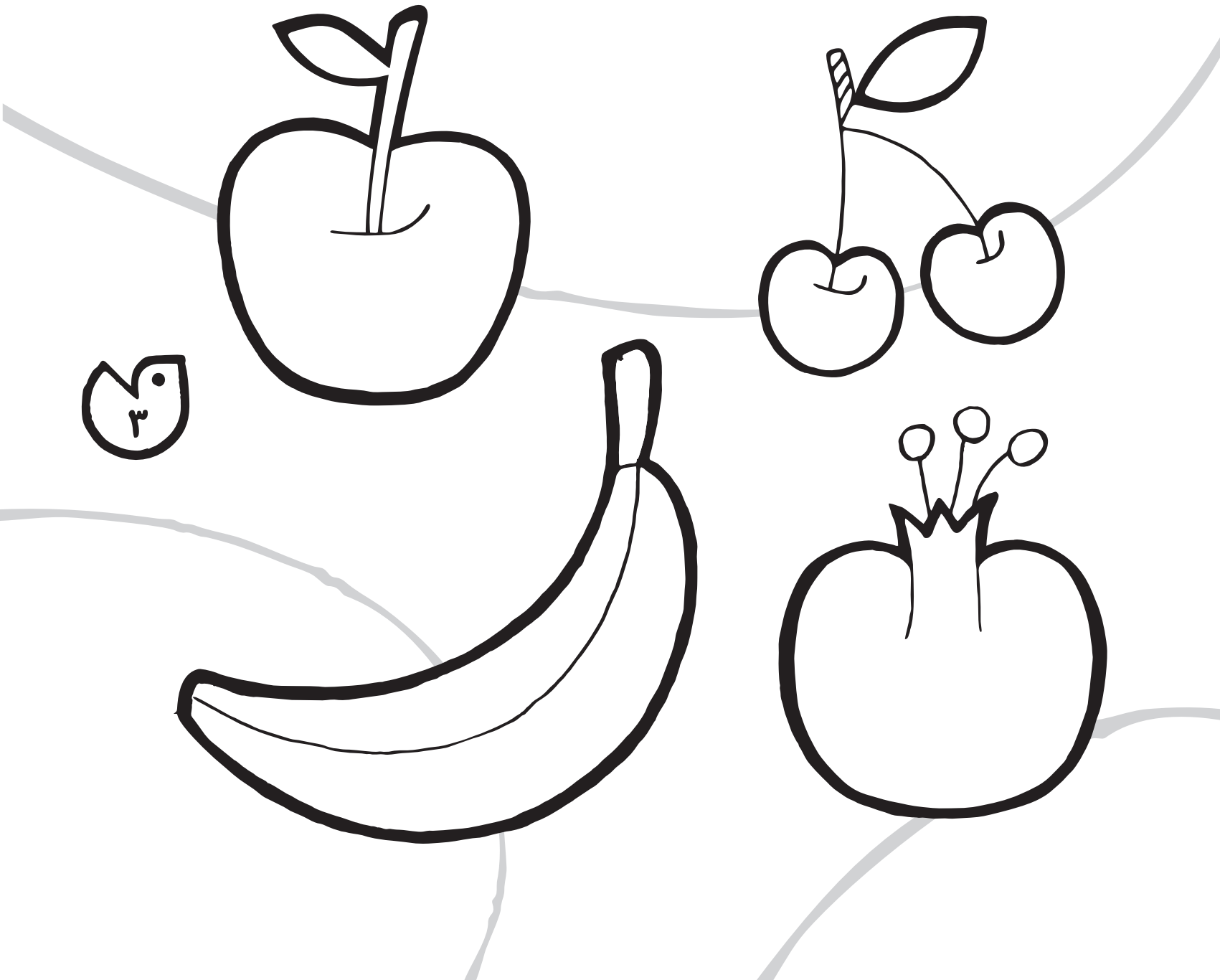

● به تصویرهای این صفحه به دقت نگاه کن
و آن‌ها را به خاطر بسپار!

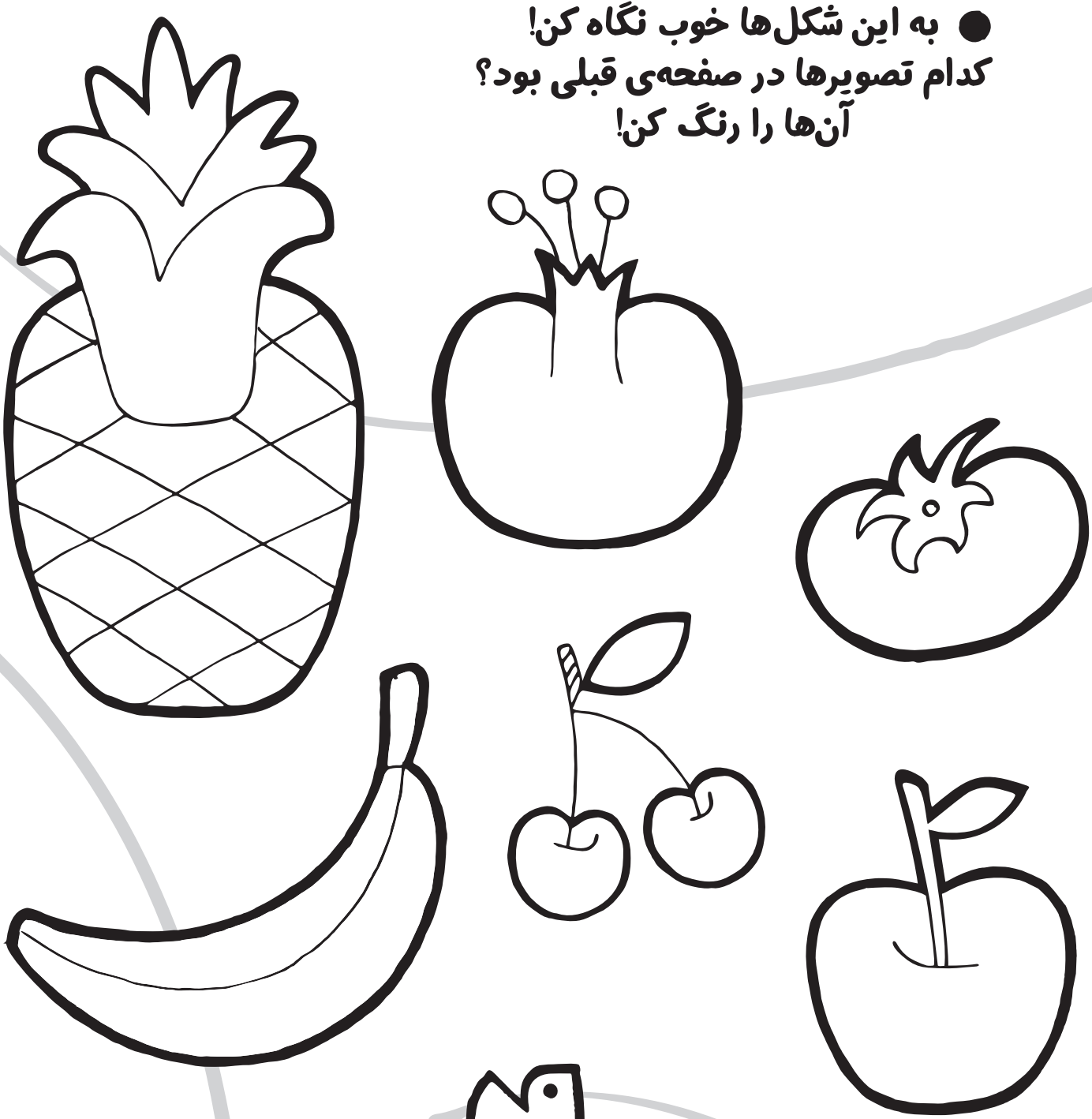

● به این شکل‌ها خوب نگاه کن!
کدام تصویرها در صفحه‌ی قبلی بود؟
آن‌ها را رنگ کن!

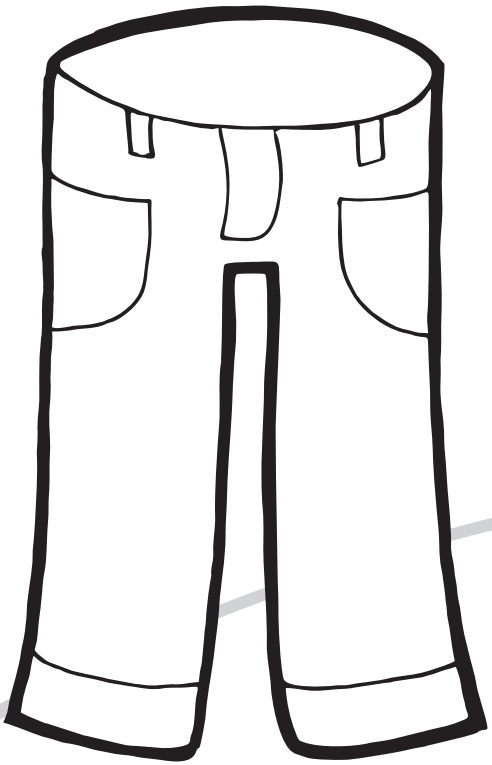

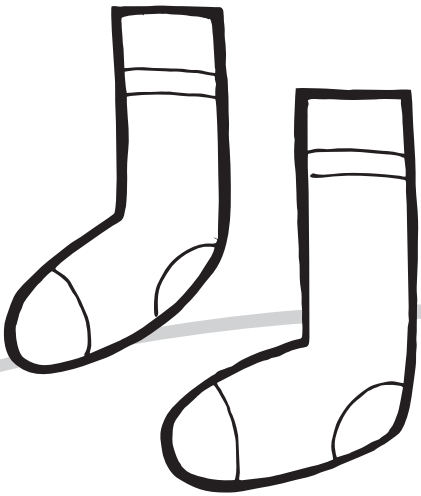

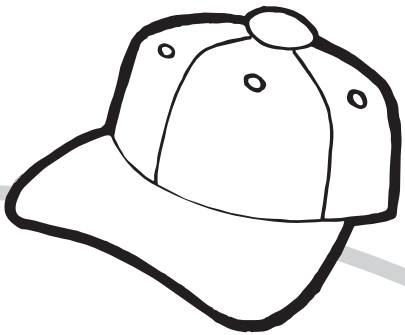

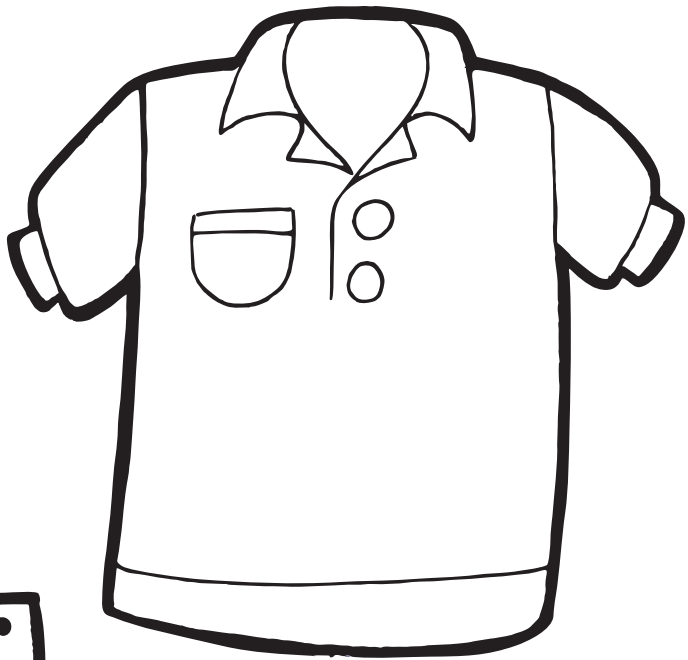

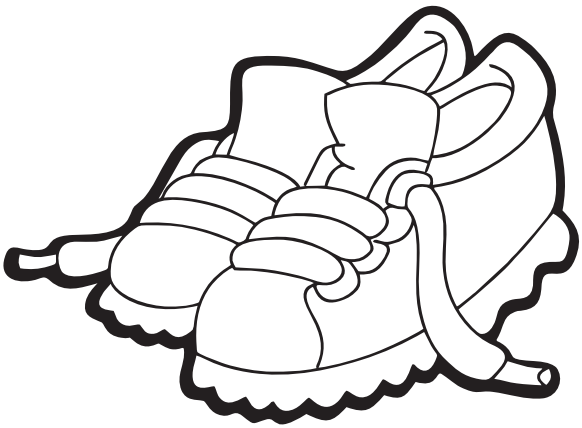

● به تصویرهای این صفحه به دقت نگاه کن
و آن‌ها را به خاطر بسپار!

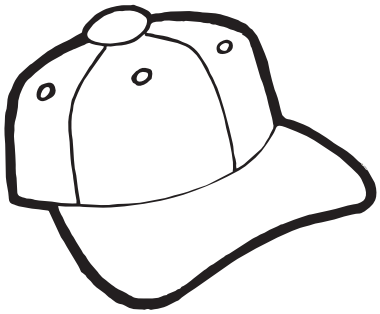

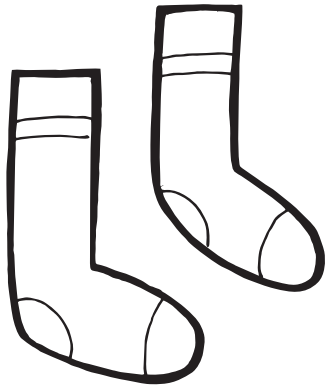

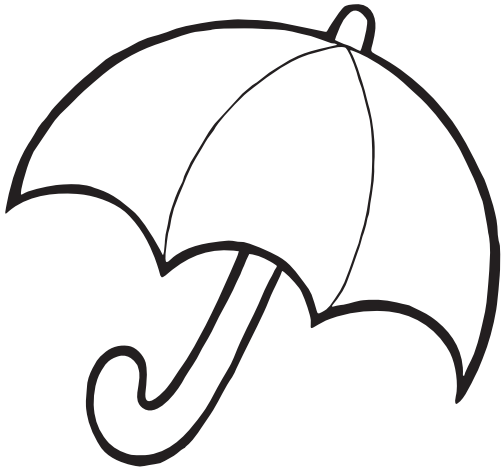

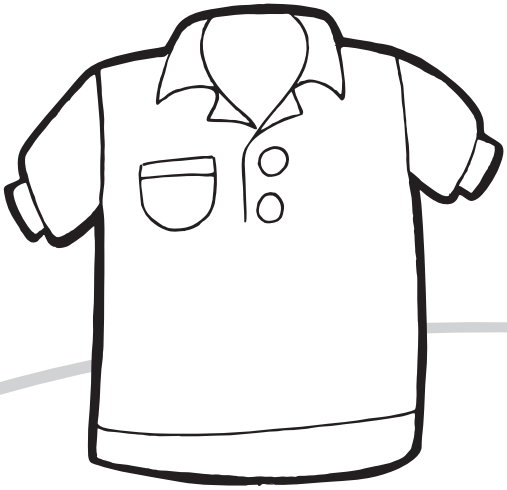

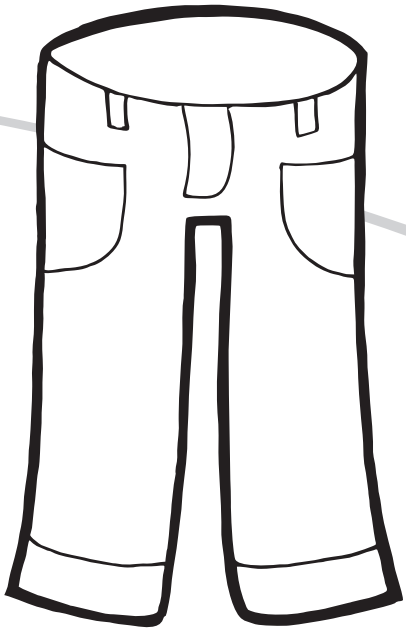

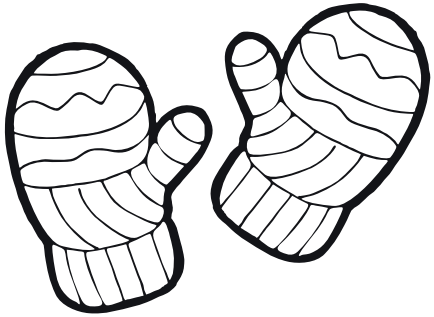

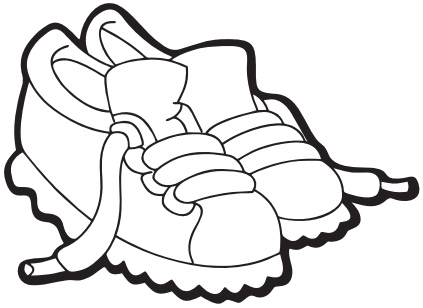

● به این شکل‌ها خوب نگاه کن!
کدام تصویرها در صفحه‌ی قبلی بود؟
آن‌ها را رنگ کن!